1

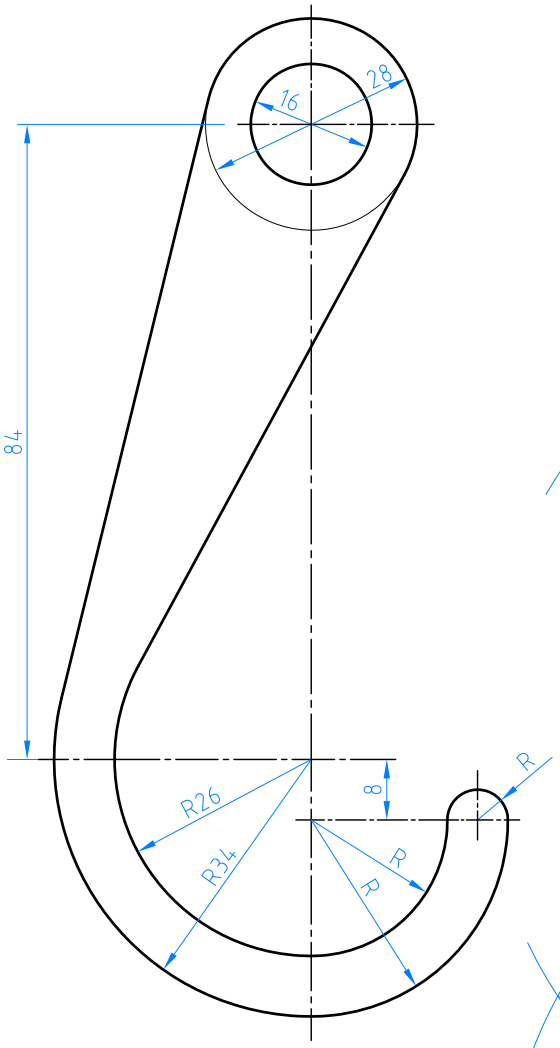

Escala 1:1

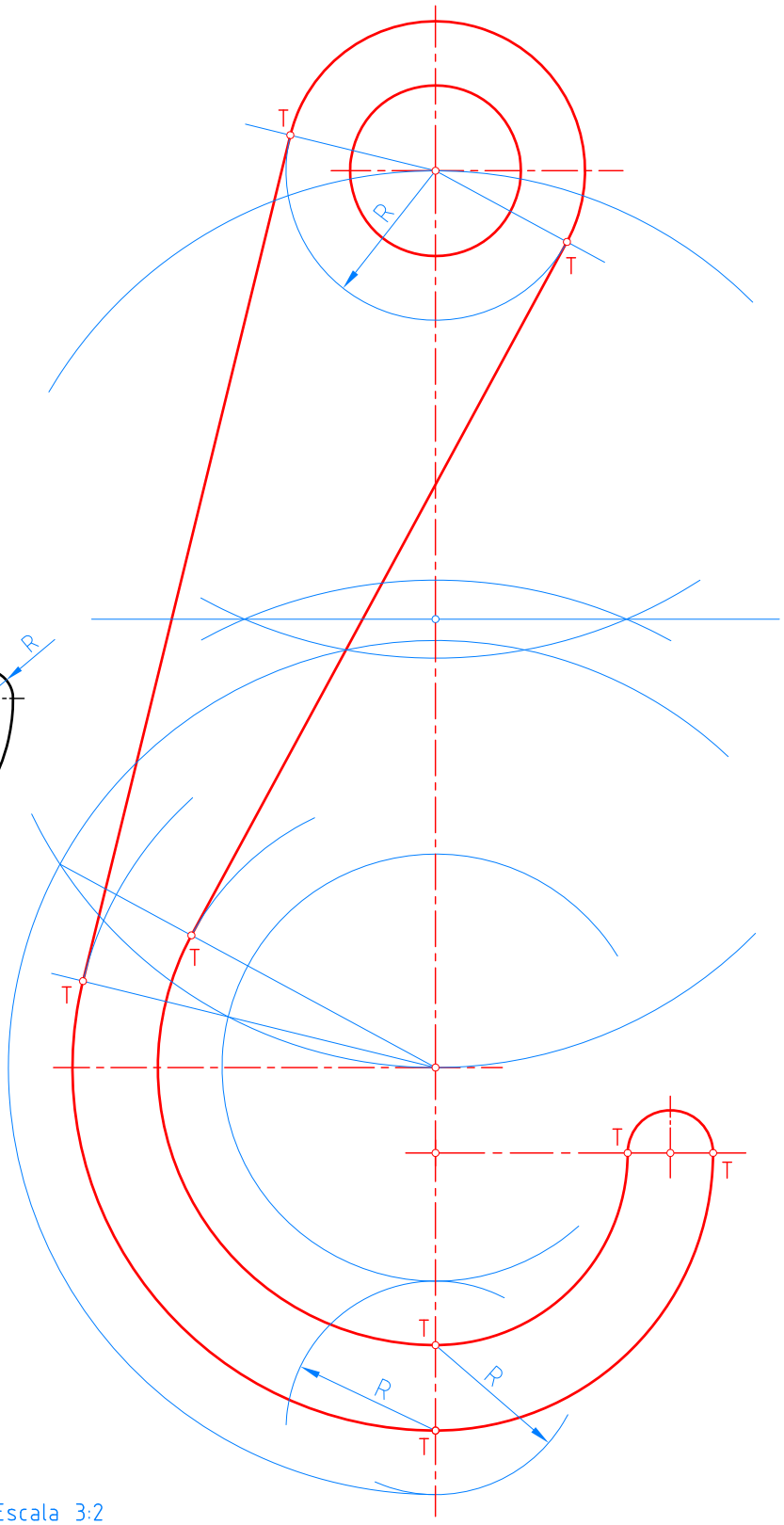

Escala 3:2

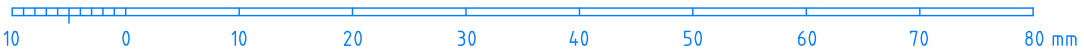

1. Acotar la figura propuesta.
2. Delinear la figura a escala 3:2 indicando centros de enlace y puntos de tangencia.

Unidades: mm.	Nombre:	Curso:	Nº
Escala 3:2	Delineación, 3	Fecha:	
		C-5	Nota:

© Editorial Alarcón. Prácticas de Dibujo Técnico II Resuelto. ISBN 978-84-613-6143-4.